Nombre _____ Fecha _____

1 **Observa en qué punto se encuentra cada insecto y completa la tabla.**

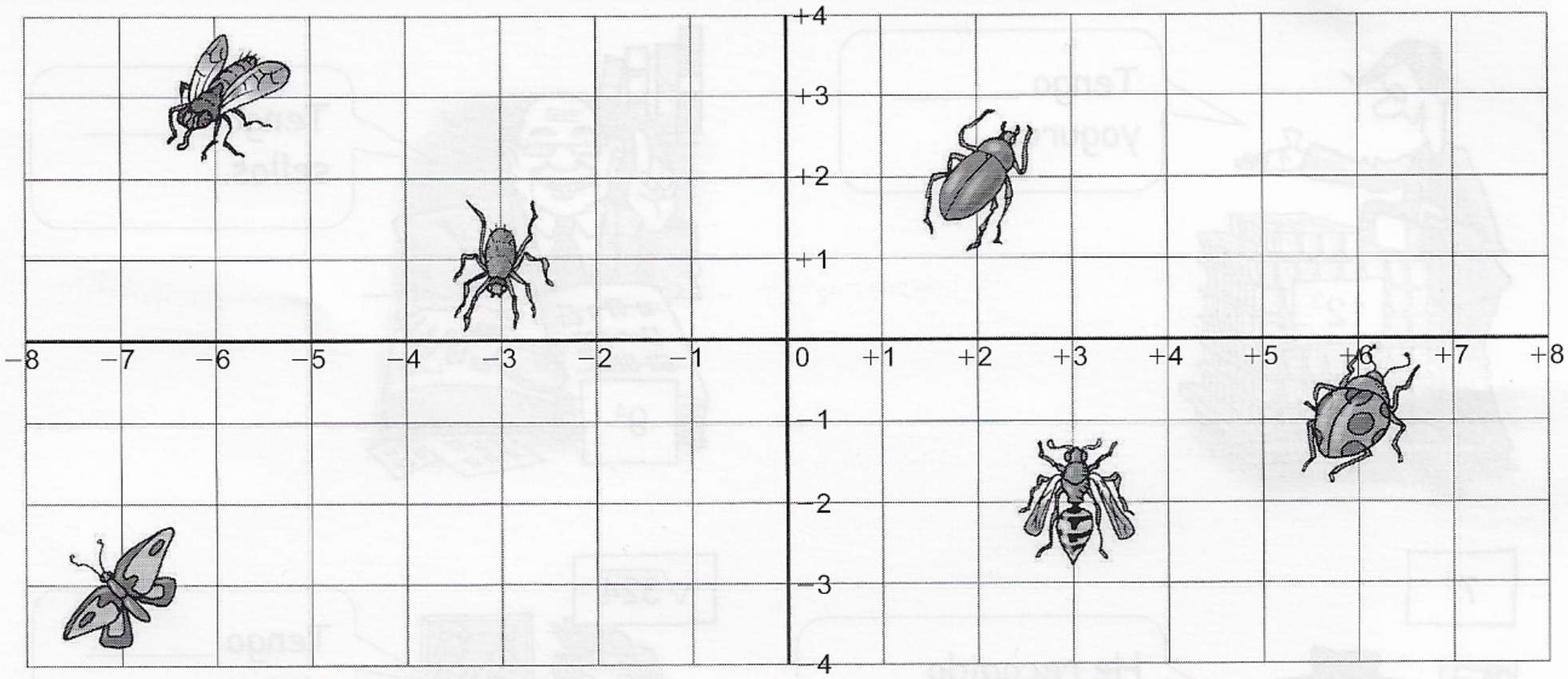

Coordenadas						
Cuadrante						

■ **Ahora, dibuja.**

- Un caracol en el punto (+3, +4).
- Una tortuga en el punto (−4, −2).
- Un pulpo en el punto (−7, +1).
- Una caracola en el punto (+7, +4).
- Un cangrejo en el punto (+5, −3).
- Una serpiente en el punto (−6, −2).

■ **Escribe las coordenadas de dos animales que estén en cada cuadrante.**

Primer cuadrante _____

Segundo cuadrante _____

Tercer cuadrante _____

Cuarto cuadrante _____